Mathematik / Geometrie

Matheaufgaben für die 3. und 4. Klasse: Zirkelübungen

Zeichne die vorgegebenen Muster mit einem Zirkel nach:

❶

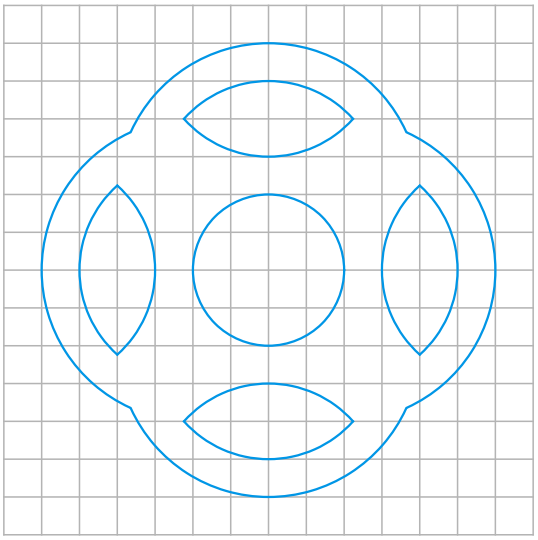

↔

❷

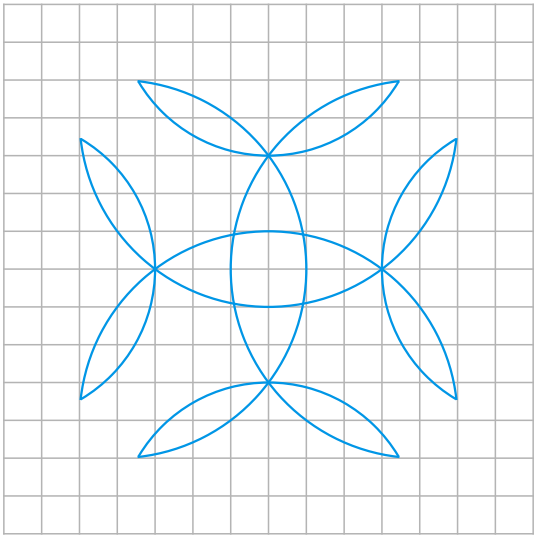

↔

❸

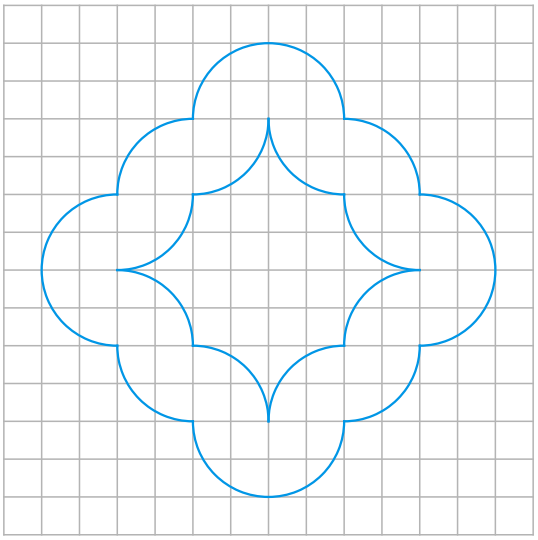

↔

© www.Grundschulstoff.de => Übungsblätter + Unterrichtsmaterial